PRZETWARZANIE SYGNAŁÓW – LABORATORIUM					
Ćw. 2	**Systemy dyskretne, badanie w dziedzinie czasu i z użyciem przekształcenia Z**				
Wykonujący:	(IMIĘ NAZWISKO, nr albumu)				Punkty / Ocena
Grupa dziekańska:		Grupa laboratoryjna:			
Numer komputera:		Data i godzina wykonania ćwiczenia:			

1. Wybierz dowolne równanie różnicowe systemu DLS z różnymi od zera warunkami początkowymi i przyczynowym pobudzeniem (podobne do tego z przykładu 1, może to być np. równanie z zadania egzaminacyjnego lub sprawdzianu). Przeanalizuj system w dziedzinie czasu podobnie jak w przykładzie 1 (schemat blokowy, złożoność obliczeniowa algorytmu, odpowiedzi systemu, i tak dalej).

2. Wybierz schemat blokowy systemu DLS z nieskończonym pobudzeniem i przeanalizuj go w dziedzinie czasu (podobnie jak przykład 2 sprzężenia zwrotne z wagami mniejszymi od 1).

3. Przeanalizuj system z punktu 1 tego sprawozdania metodą przekształcenia $\mathcal{Z}$ (podobnie jak w przykładzie 3 przeanalizowano system z przykładu 1).

4. Przeanalizuj system z punktu 2 tego sprawozdania metodą przekształcenia Z
(podobnie jak w przykładzie 4 przeanalizowano system z przykładu 2).